DEFI N° 3 - classe MS

Des vélos et des tricycles

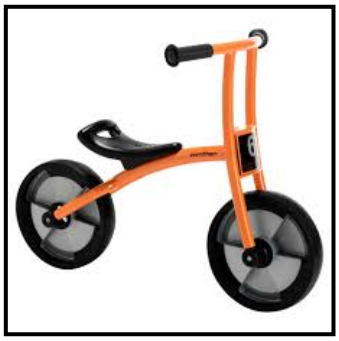

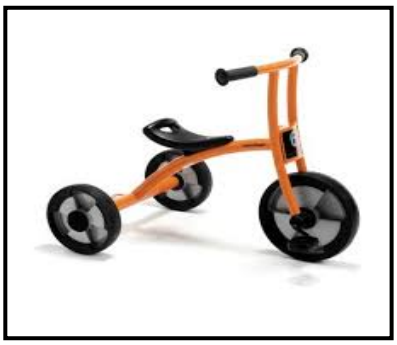

Dans une boite, il y a **12** roues.
Combien de vélos et de tricycles pouvez-vous fabriquer ?
Vous devez utiliser toutes les roues.

Faites bien attention !
Il y a 3 solutions et vous devez essayer de toutes les trouver.

Images à découper pour la manipulation

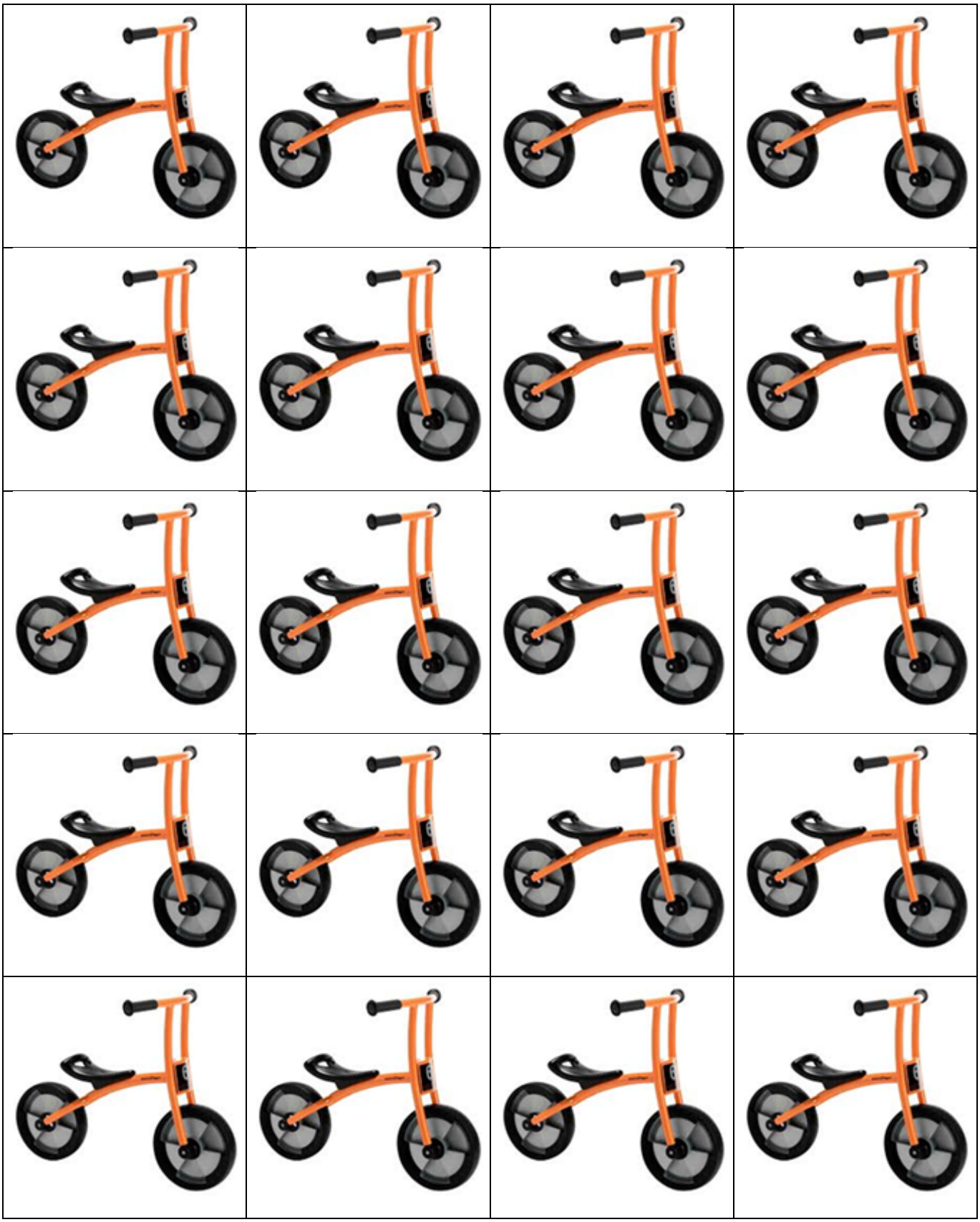

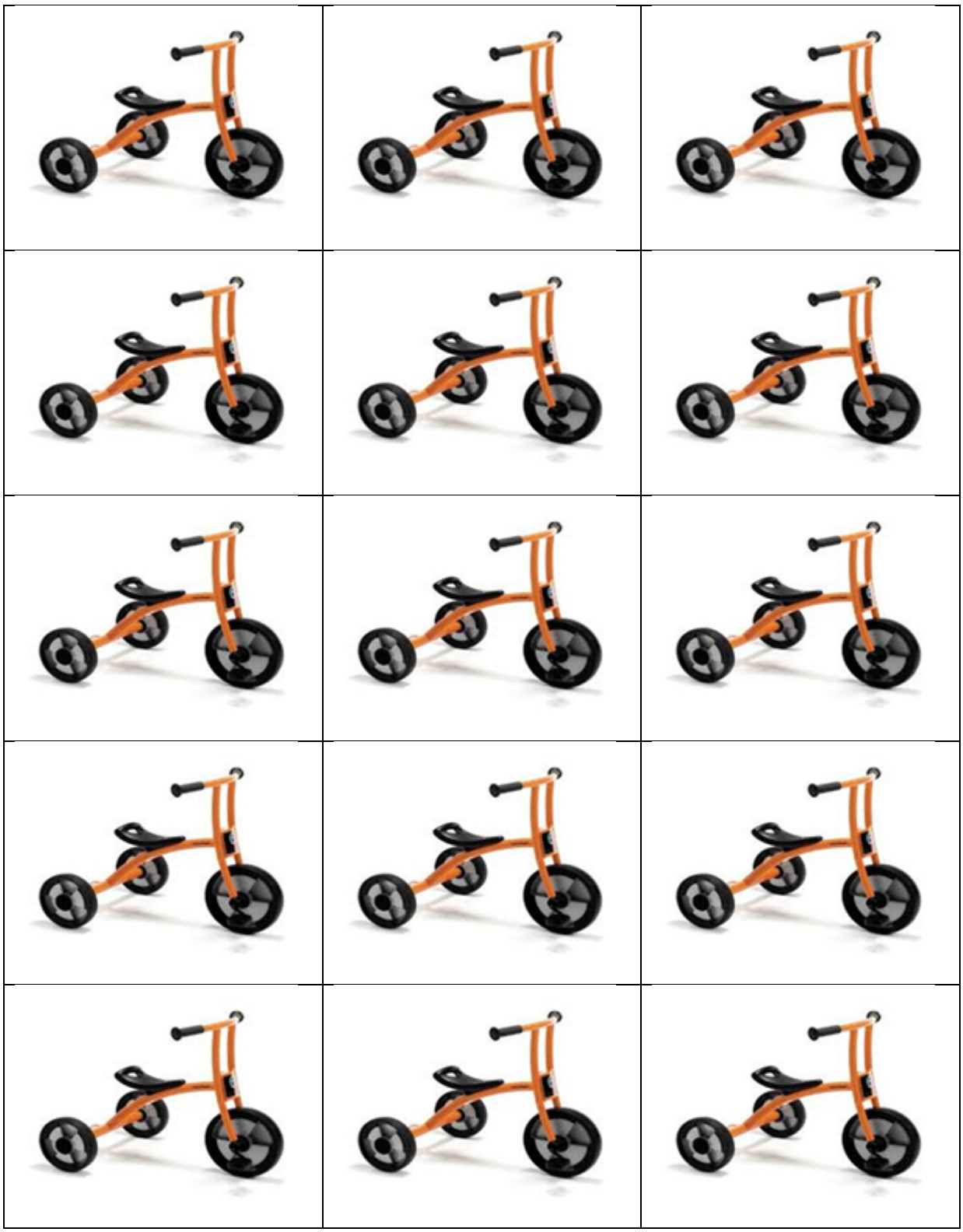

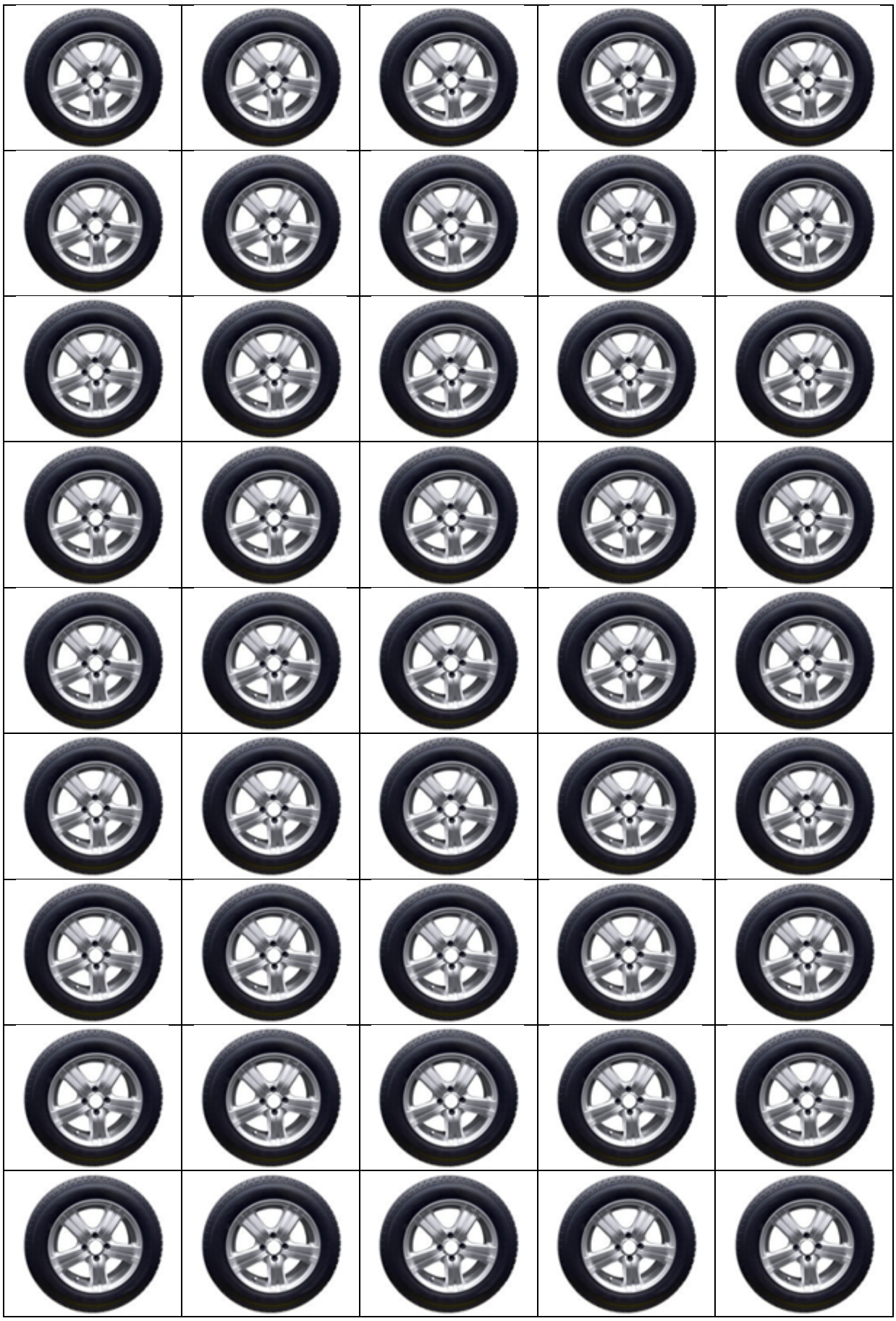

DEFI N° 3 - MS - Fiche-réponse

Ecole : **Enseignant :**	**Classe :**

Réalisez une grande affiche en classe sur ce modèle, collez les images de vélos et de tricycles pour chaque solution trouvée et demandez à votre maitresse de faire une photo de l'affiche et de l'envoyer au jury !

Solution 1	Solution 2
Solution 3	