DEFI N°1 – CE1

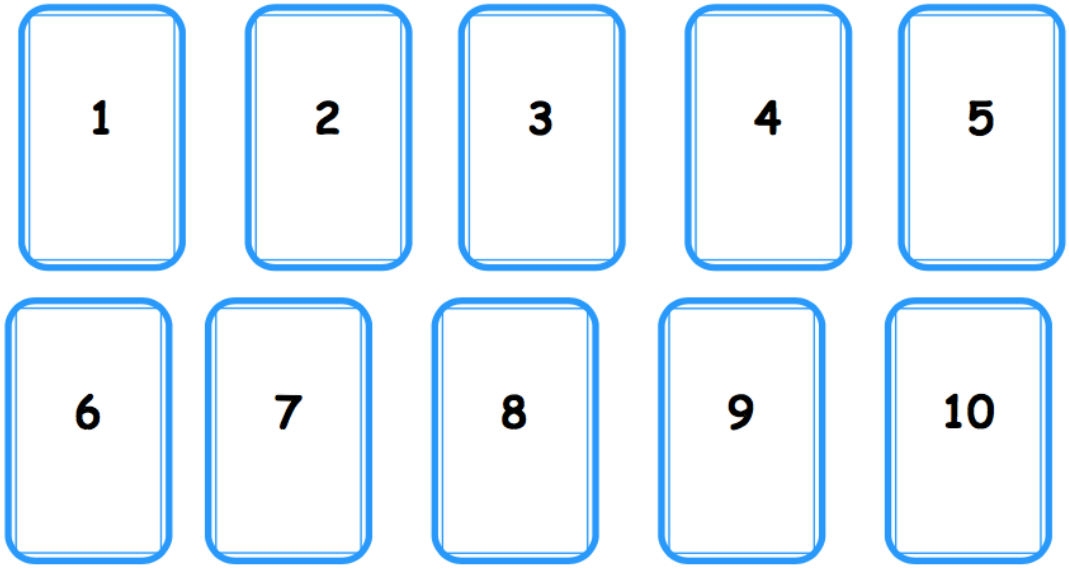

1. Objectif 21 !	sur 10 points

On veut obtenir 21 en additionnant les nombres inscrits sur 3 cartes différentes.
Trouve au moins 6 possibilités d'atteindre 21 en choisissant 3 cartes. Tu es champion si tu en trouves 11 !

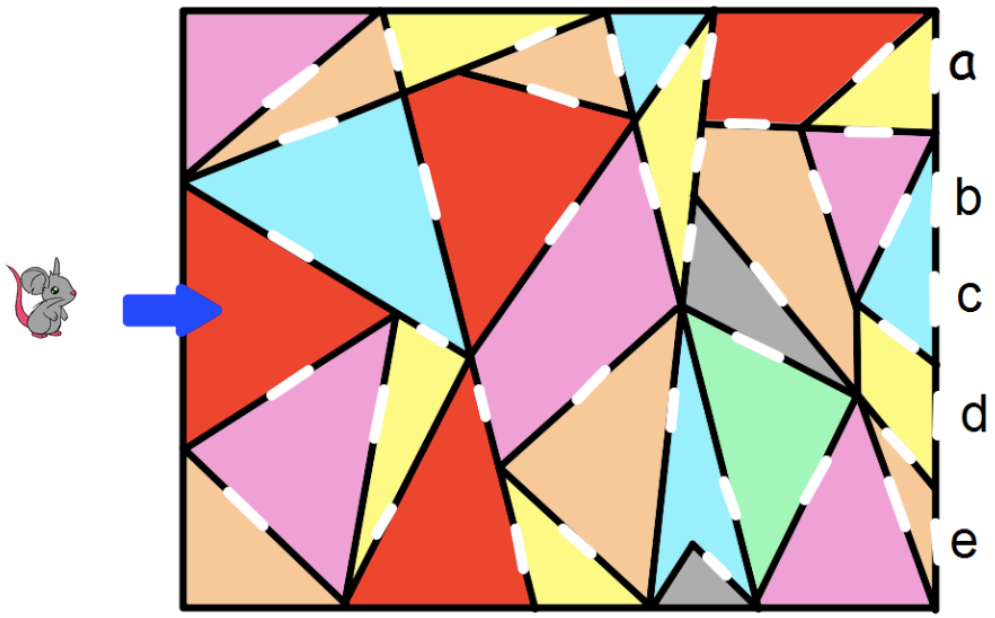

2. La souris	sur 10 points

Une souris est entrée dans un entrepôt.
Elle passe uniquement dans des pièces triangulaires.

Par quelle porte va-t-elle sortir ?

AIDES POSSIBLES

Objectif 21 !

Mise à disposition des cartes manipulables.

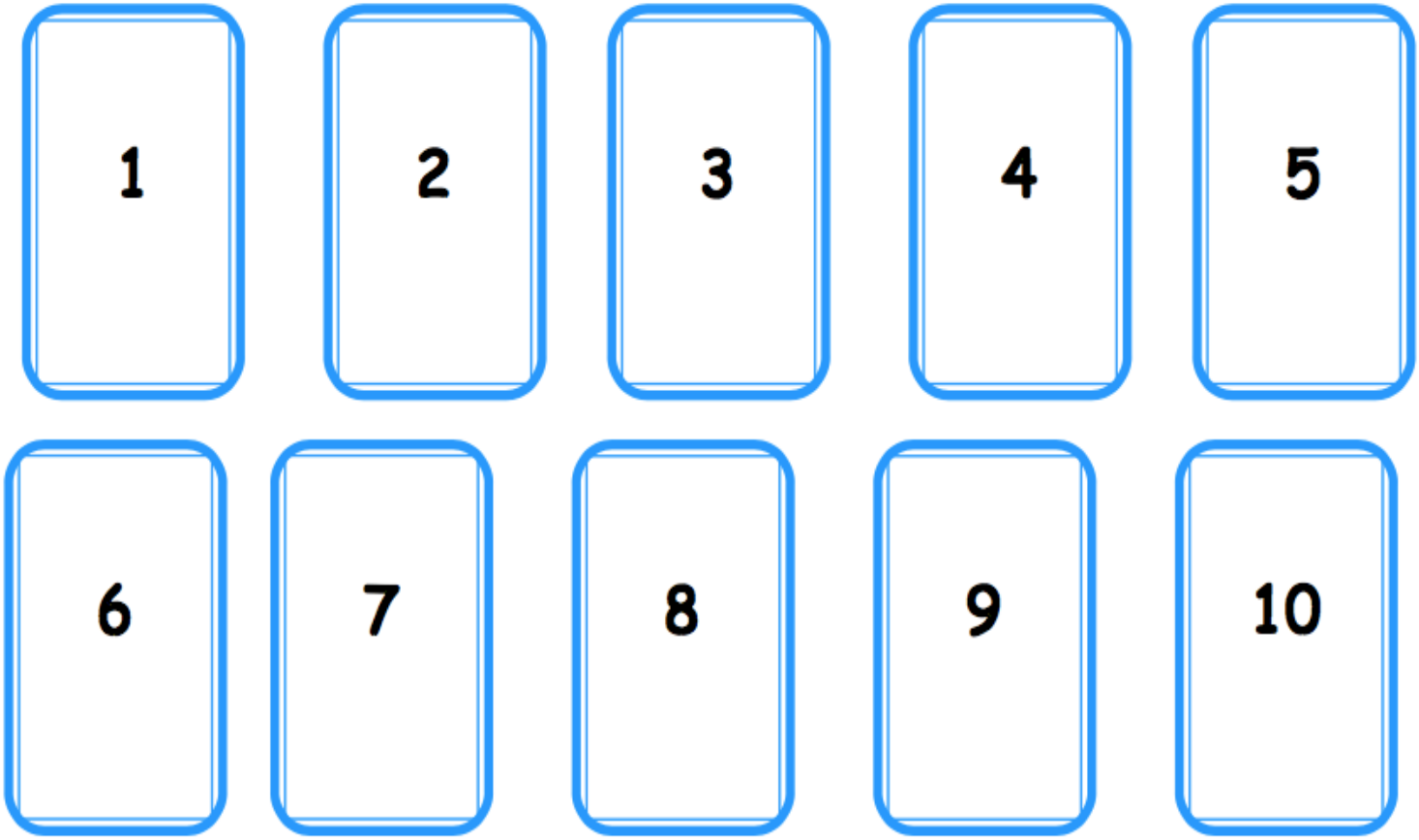

La souris

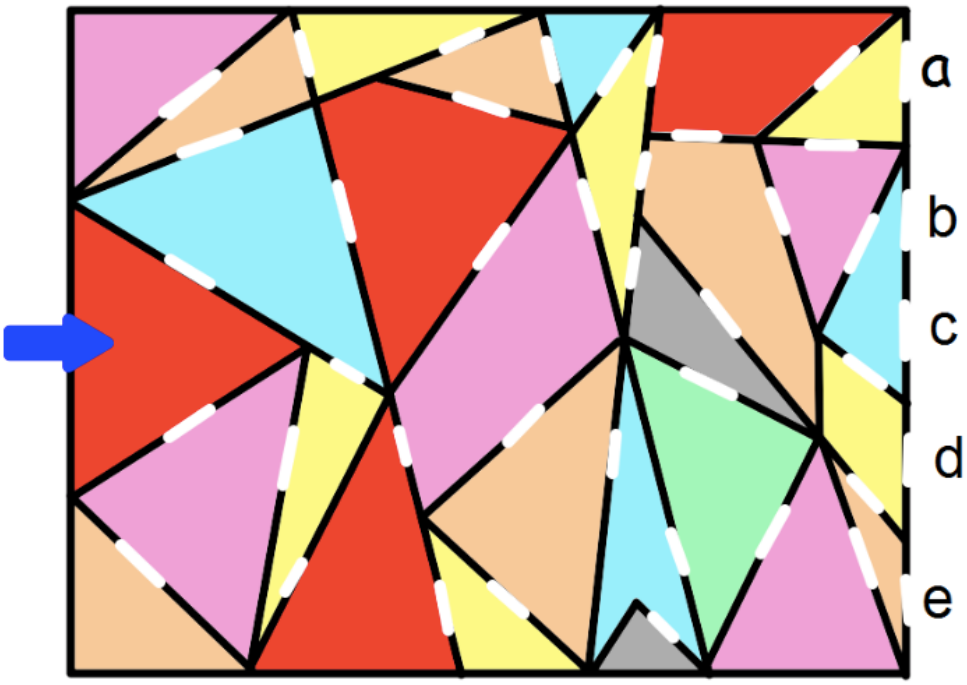

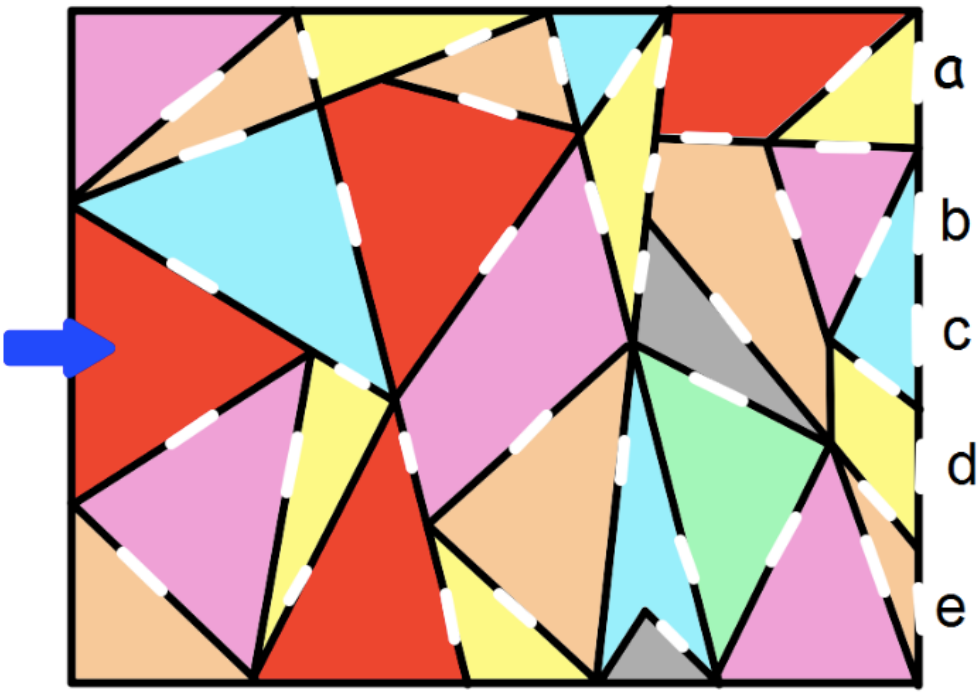

DEFI N° 1 – CE1 - Fiche réponse

Ecole :

Enseignant :

Classe :

1. Objectif 21 ! (10 points)

Note 6 possibilités d'atteindre 21 en choisissant 3 cartes :

.....+..... +.....= 21 .....+..... +.....= 21

.....+..... +.....= 21 .....+..... +.....= 21

.....+..... +.....= 21 .....+..... +.....= 21

2.

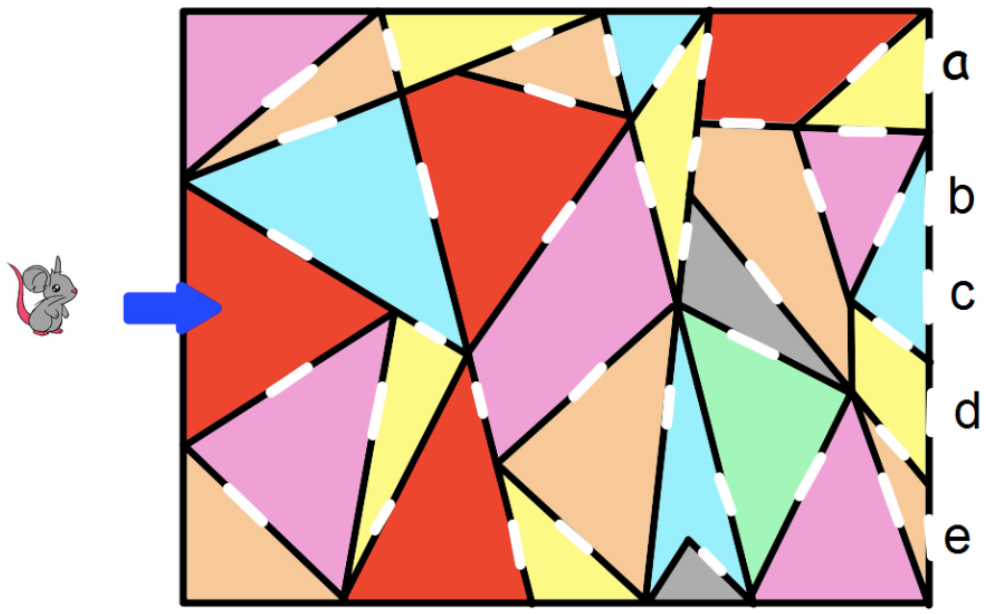

La souris (10 points)

Trace le chemin de la souris et entoure la porte de sortie

Score : ..... points