DEFI MATH 2017/2018

ENTRAINEMENT	FEVRIER	Niveau	CE2

Problème N° 1 : le mur de pierres

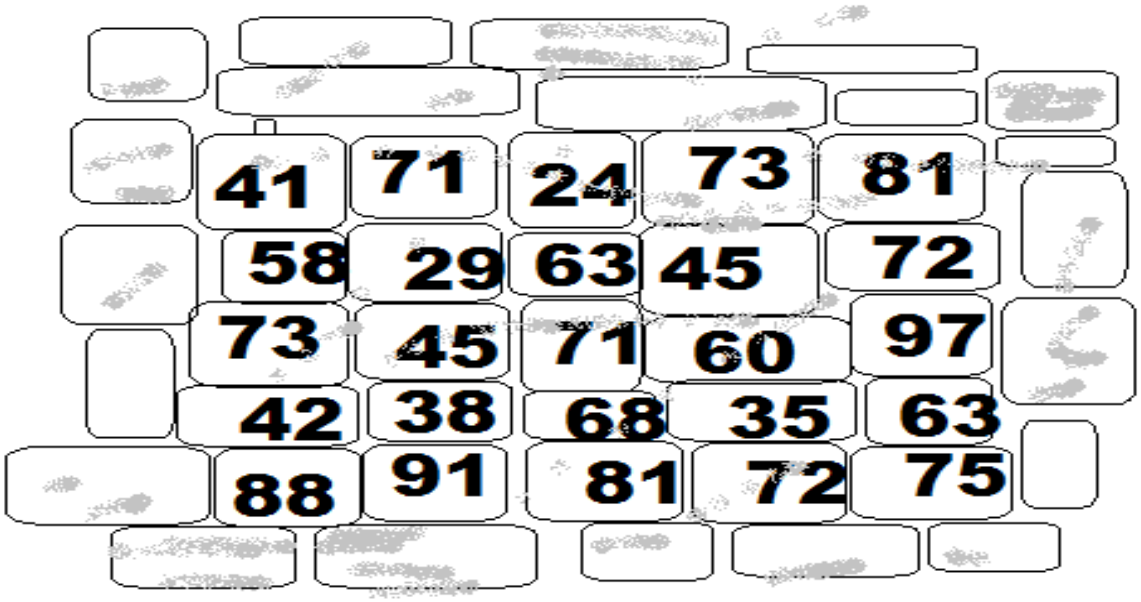

Voici un mur de pierres :

Un trésor est caché derrière une pierre.
Cette pierre est entourée de pierres marquées de nombres plus grands que 59.
Trouve le numéro de la pierre.
(Exemple : la pierre 41 est entourée par les pierres 58, 71 et 29)

Problème N° 2 : chemin faisant

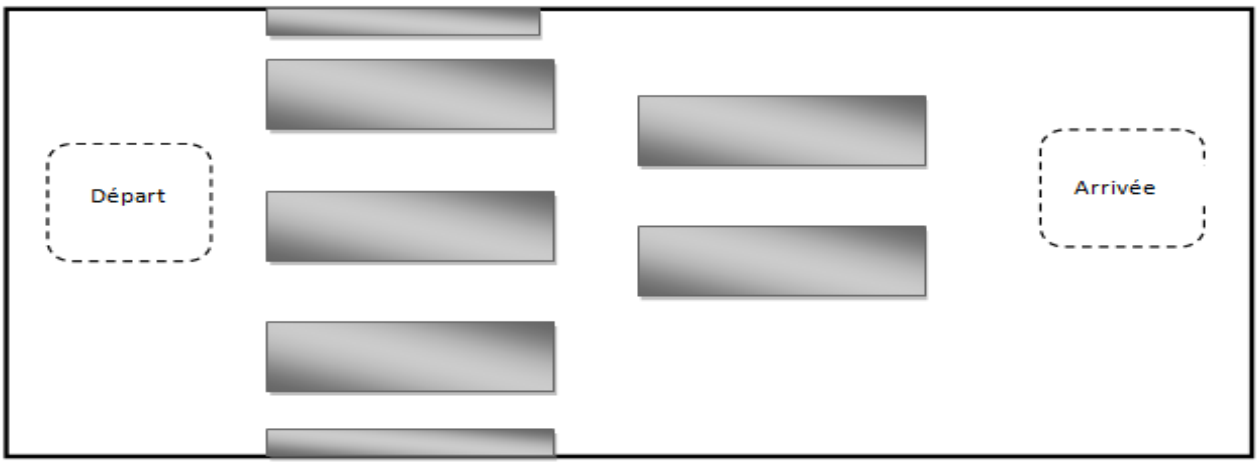

Combien pouvez-vous tracer de chemins différents sans toucher les briques grises et sans revenir en arrière ?

Planche d'aide

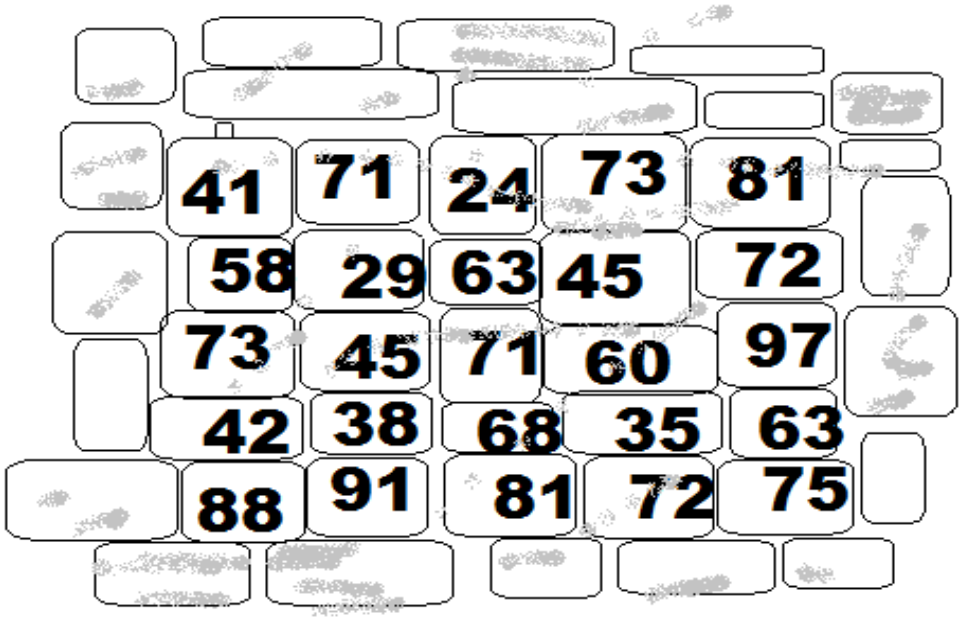

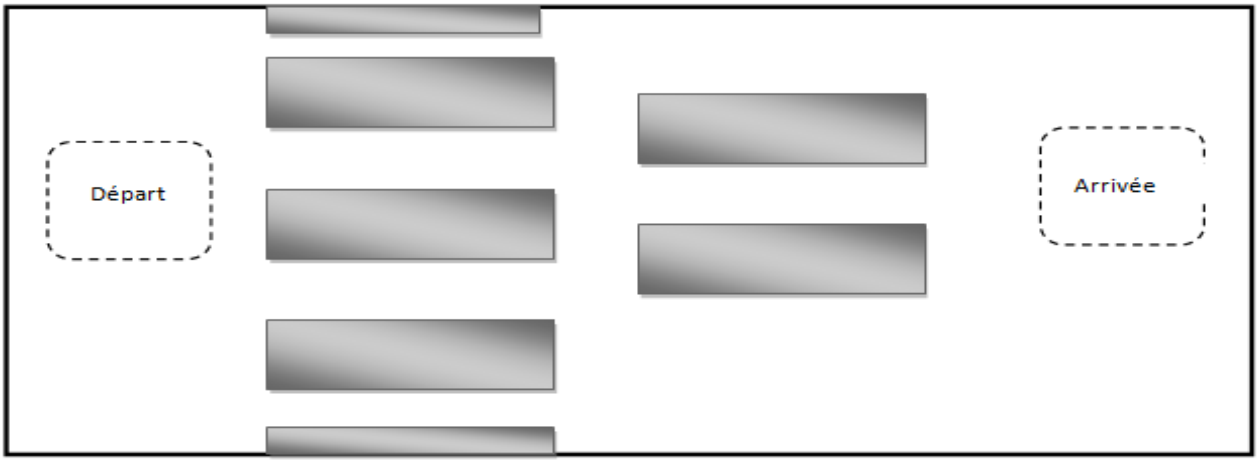

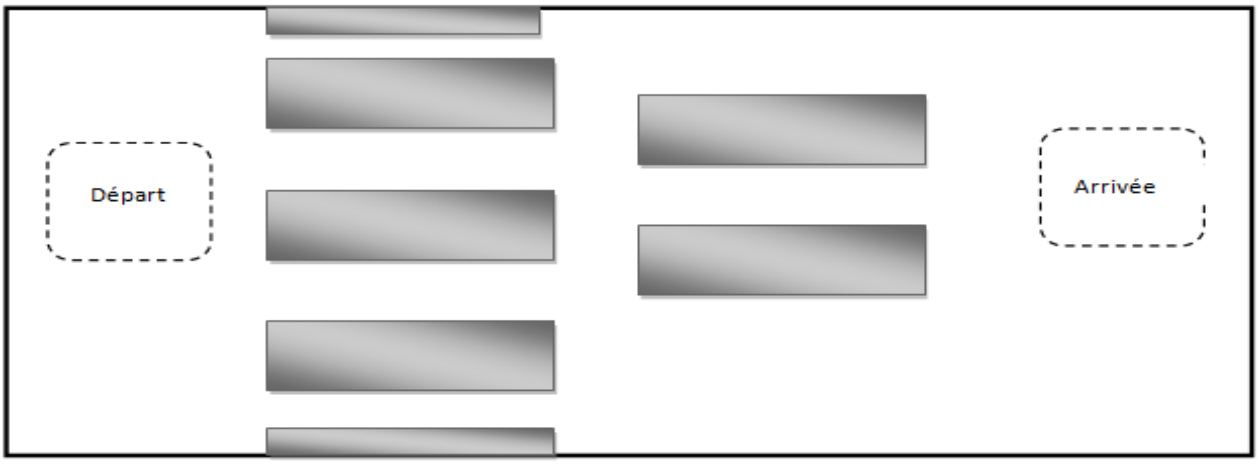

SOLUTIONS

Problème N° 1

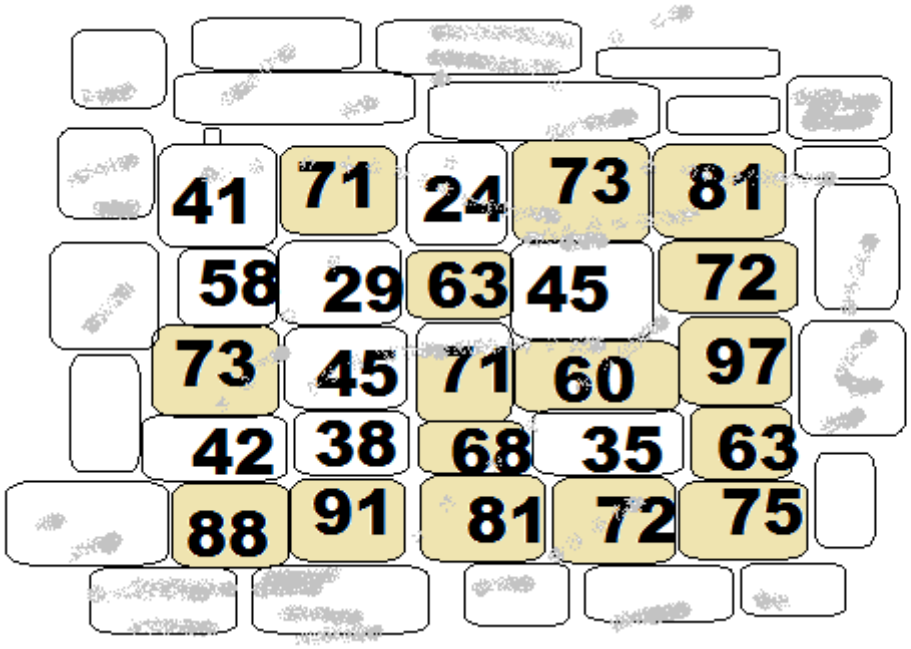

Procédure : Colorier toutes les pierres supérieures à 59

La seule pierre entourée par des pierres dont le nombre est supérieur à 59 est la pierre 35.

Problème N° 2

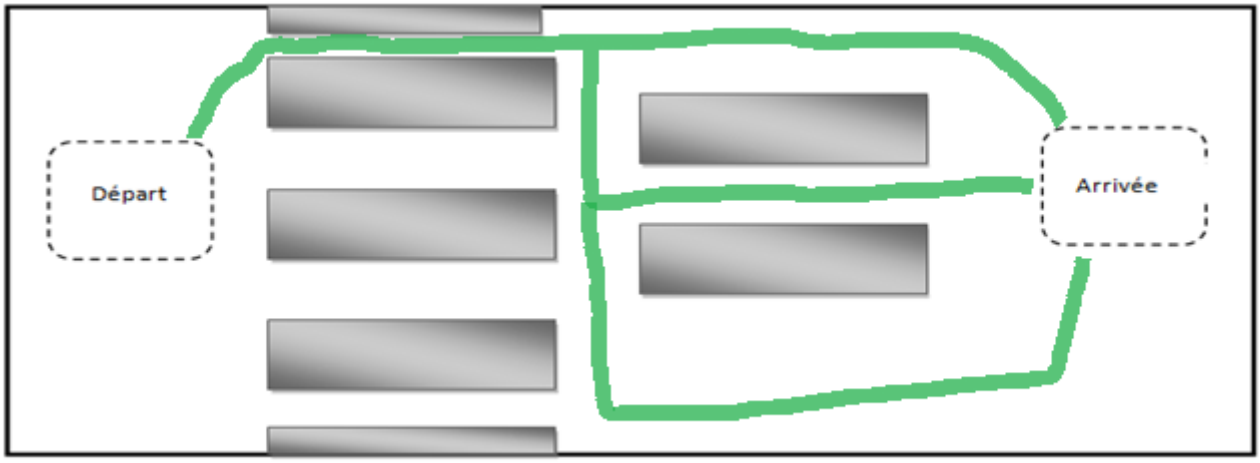

4 X 3 = 12 chemins possibles

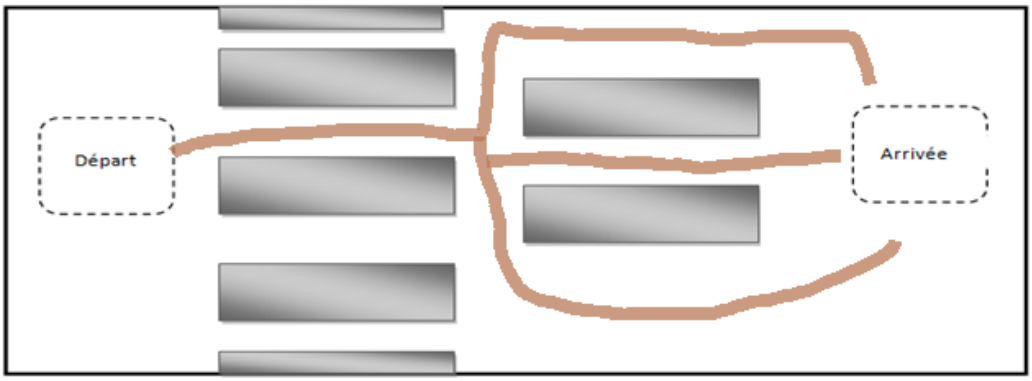

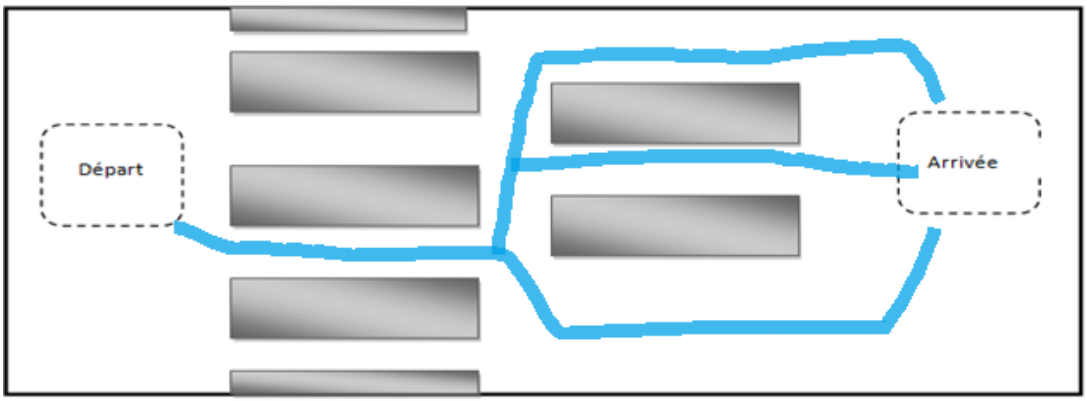

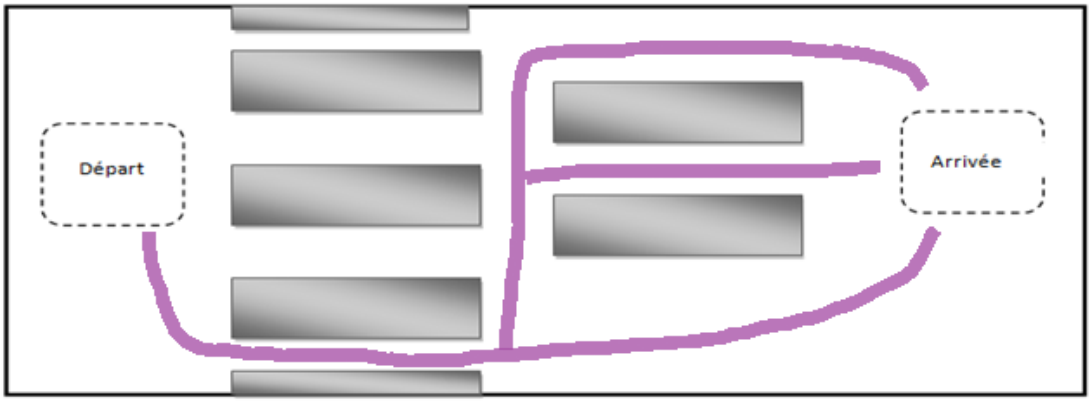

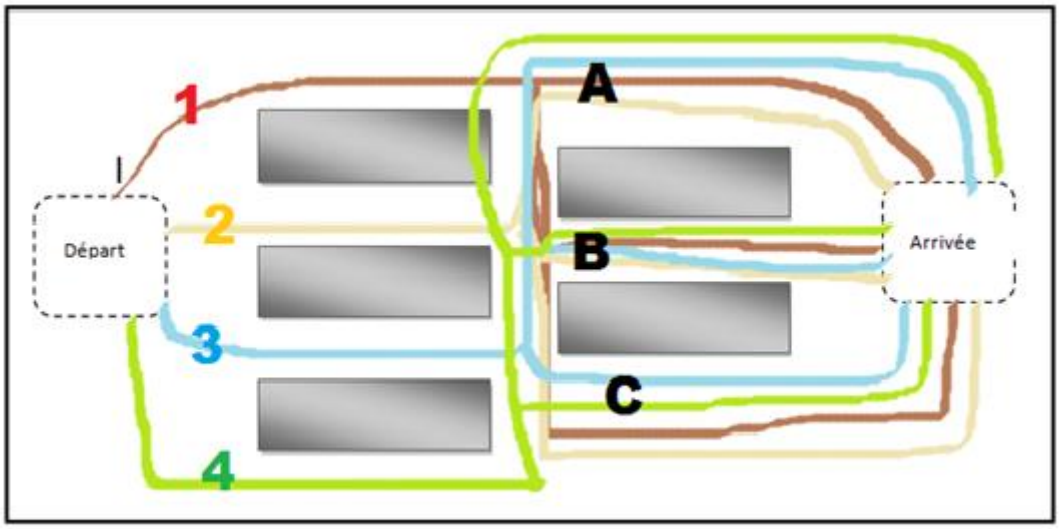

4 chemins possibles sur la première partie puis 3 chemins par la suite.

Codage des chemins à proposer en correction en plus de la procédure graphique.1A, 1B ; 1C / 2A, 2B ; 2C / 3A, 3B, 3C / 4A, 4B, 4C /